



# じこくと時間

## とけいを見て答えましょう！(2)


ねん  
年

くみ  
組

なまえ  
名前


つぎの時間は 何分ですか。

1




こた  
答え 40分

2




こた  
答え 25分

3



こた  
答え 5分

4



こた  
答え 50分